**РАБОЧИЙ МАТЕРИАЛ ПО ПОЗНАВАТЕЛЬНОМУ РАЗВИТИЮ ДЛЯ ДЕТЕЙ СРЕДНЕЙ ГРУППЫ**

# ЧИСЛО И ЦИФРА 7.

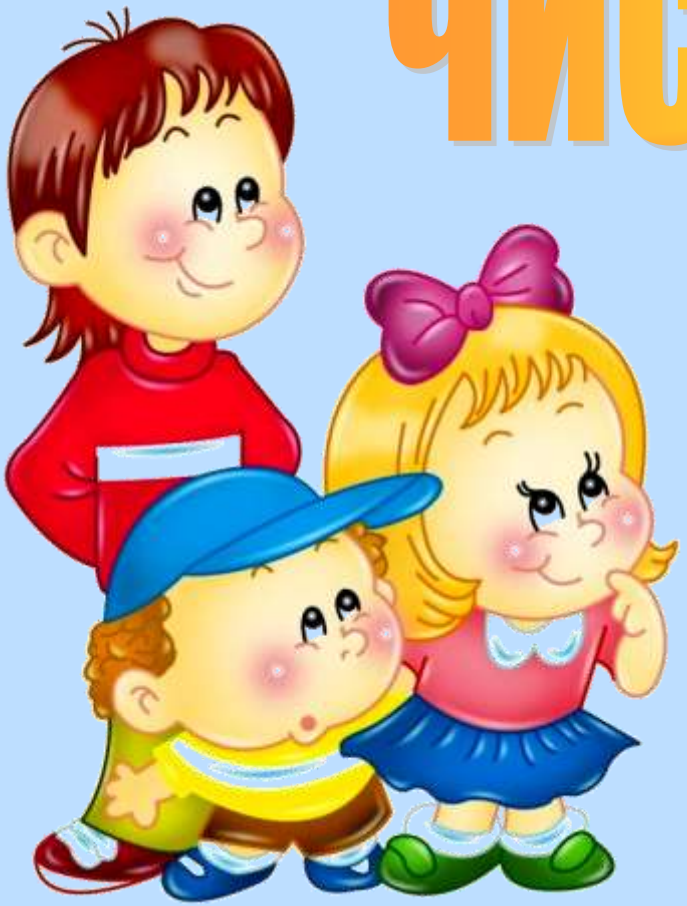

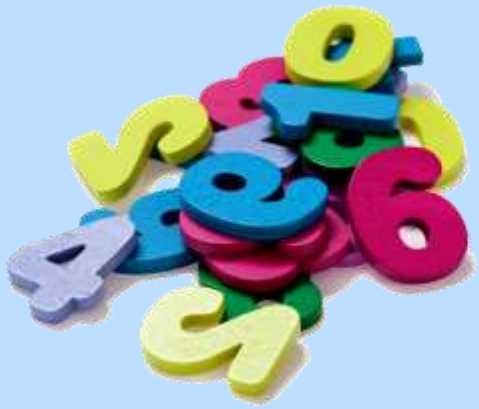

Воспитатель Карлина Н.М., МБДОУ «Детский сад №14»

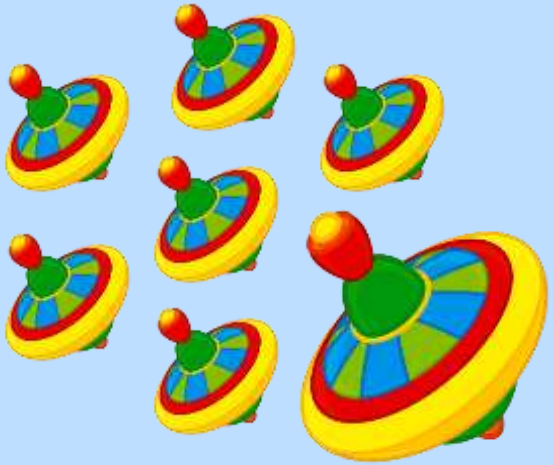

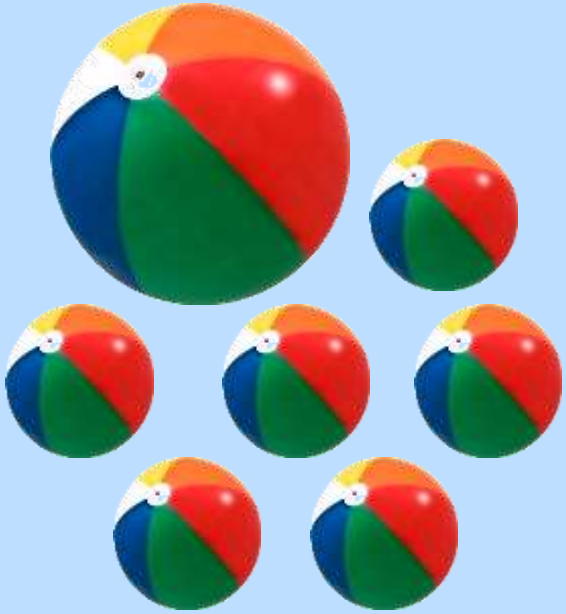

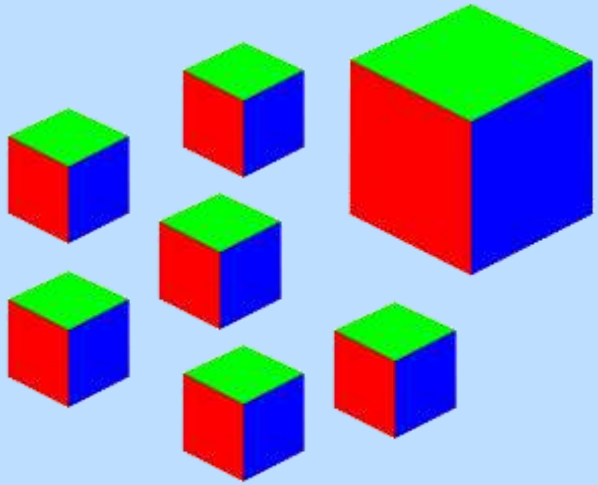

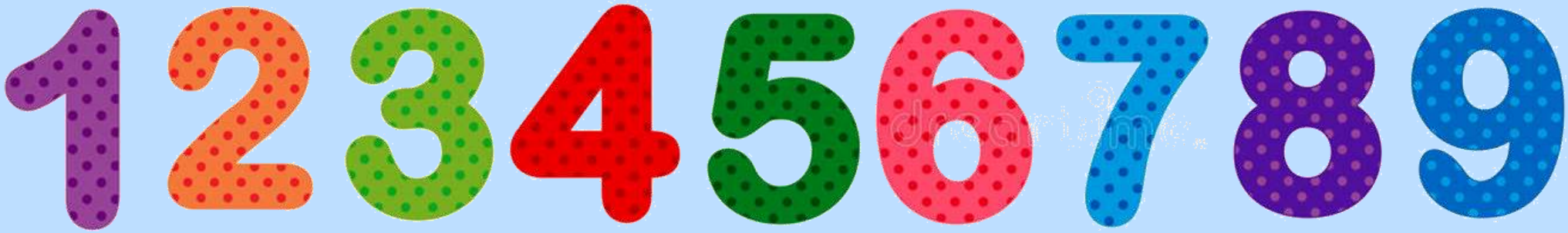


***СОСЧИТАЙ, СКОЛЬКО ПРЕДМЕТОВ В КАЖДОЙ ГРУППЕ.***

***НАЙДИ И ПОКАЖИ ЭТУ ЦИФРУ.***

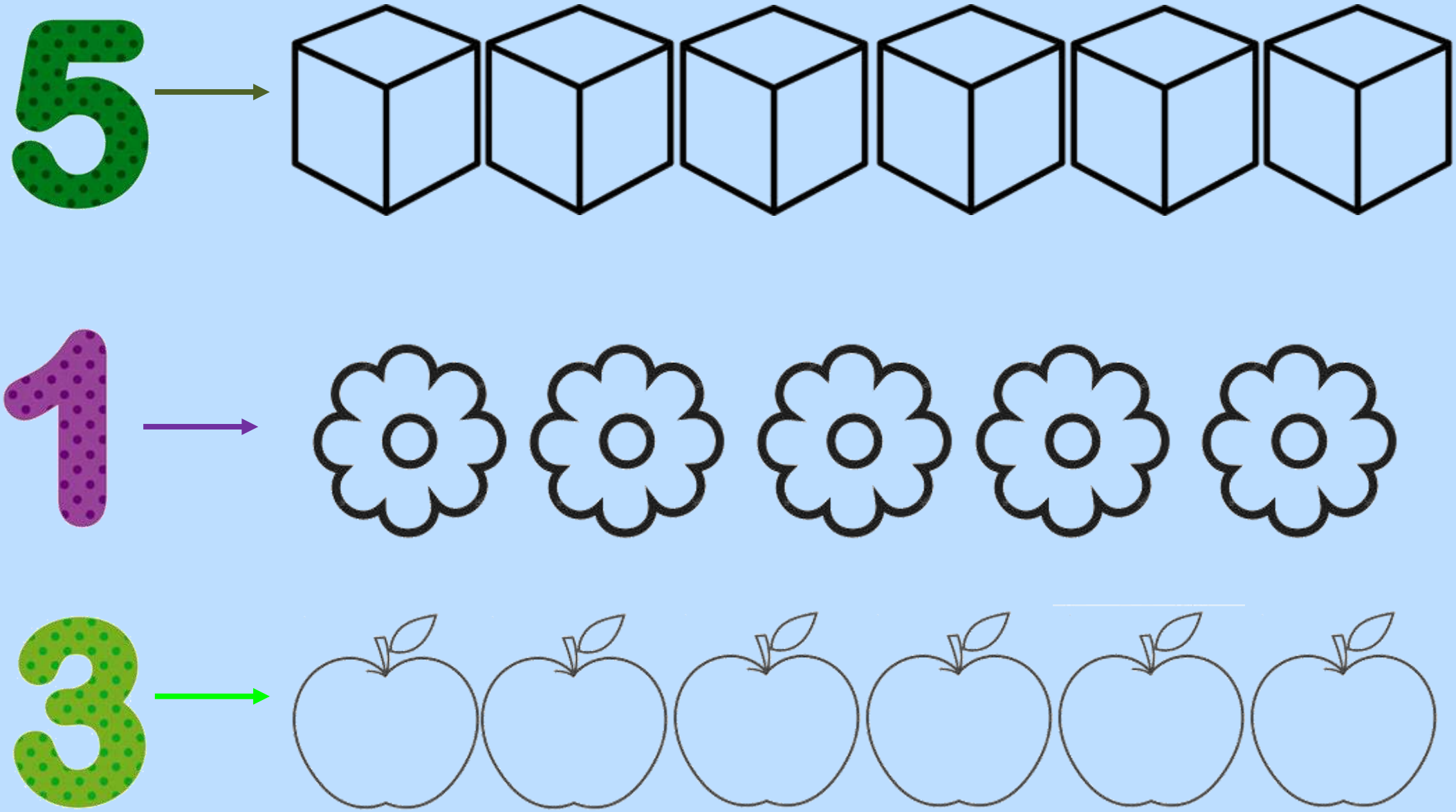

***ЗАКРАСЬ СТОЛЬКО ПРЕДМЕТОВ, СКОЛЬКО ОБОЗНАЧАЕТ ЦИФРА.***

***ОБВЕДИ ВСЕ ЦИФРЫ «4» КРАСНЫМ КАРАНДАШОМ, ВСЕ ЦИФРЫ «7» - СИНИМ. НАЙДИ ПАРУ ЦИФРЕ «2» СОЕДИНИ ЛИНИЕЙ ЗЕЛЁНЫМ КАРАНДАШОМ. ОБВЕДИ КАРТОЧКУ С ЧИСЛОМ, КОТОРОЕ ПОКАЗЫВАЕТ КОЛИЧЕСТВО ЦИФР «7».***

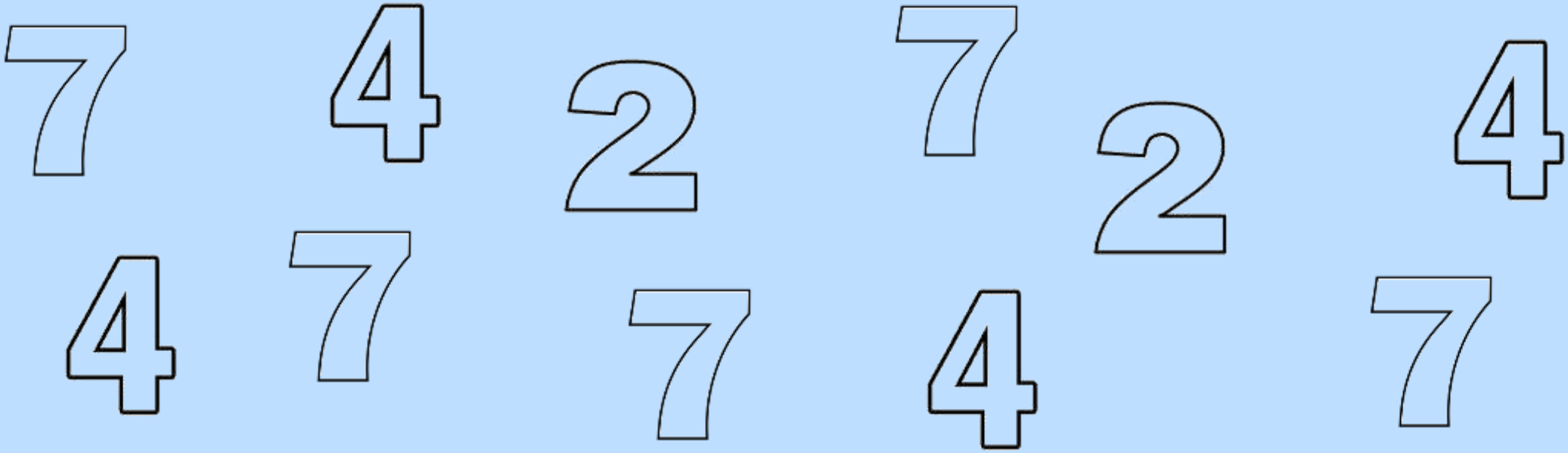

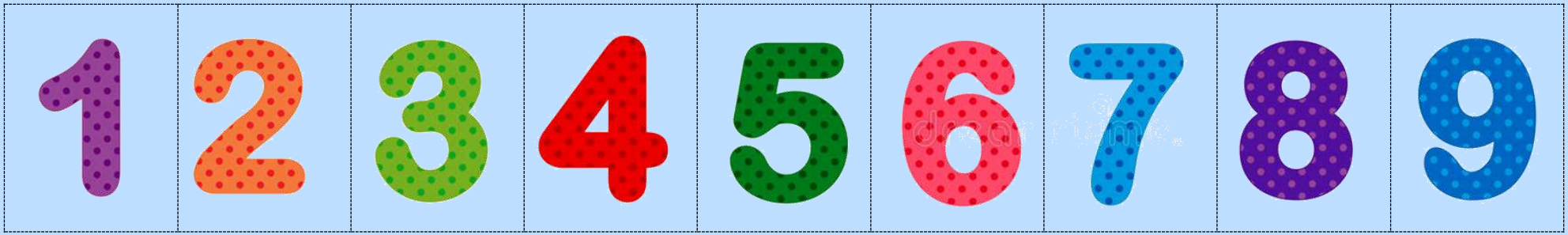

**СОСЧИТАЙ И СОЕДИНИ ПРЕДМЕТЫ С СООТВЕТСТВУЮЩЕЙ ЦИФРОЙ.**

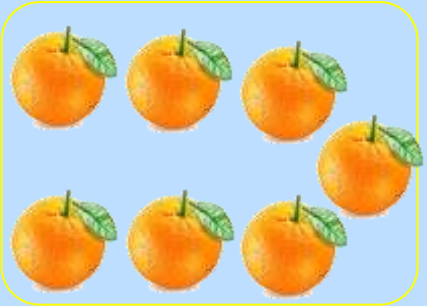

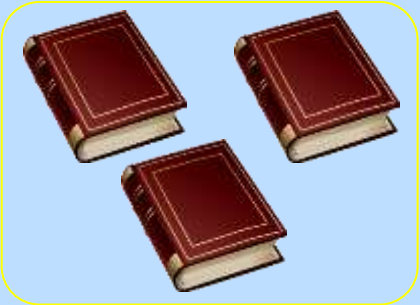

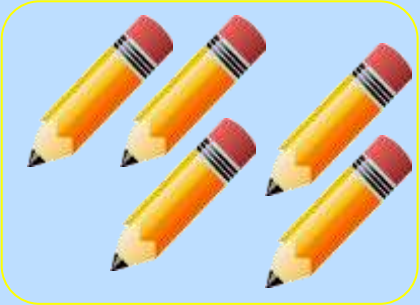

1

2

3

4

5

6

7

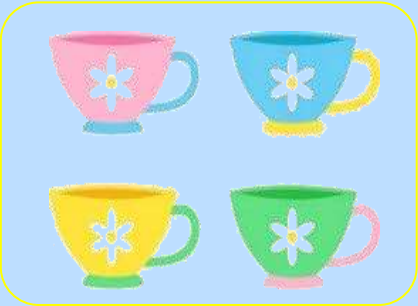

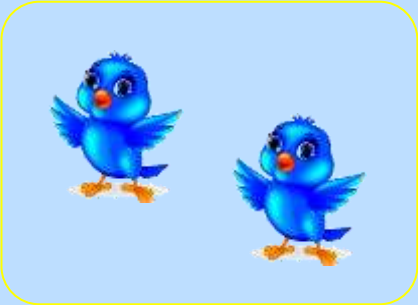

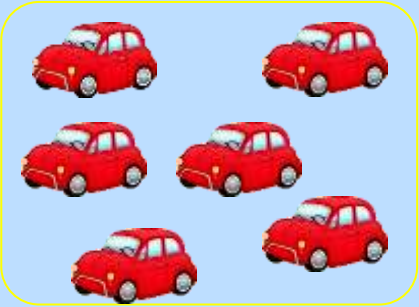

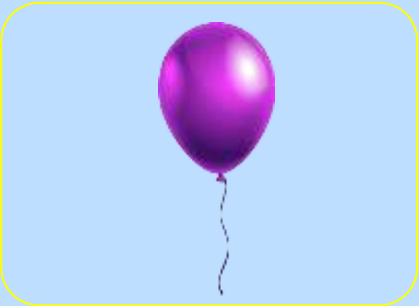